Name: _____ Klasse: _____ Datum: _____

Löse die Aufgaben!

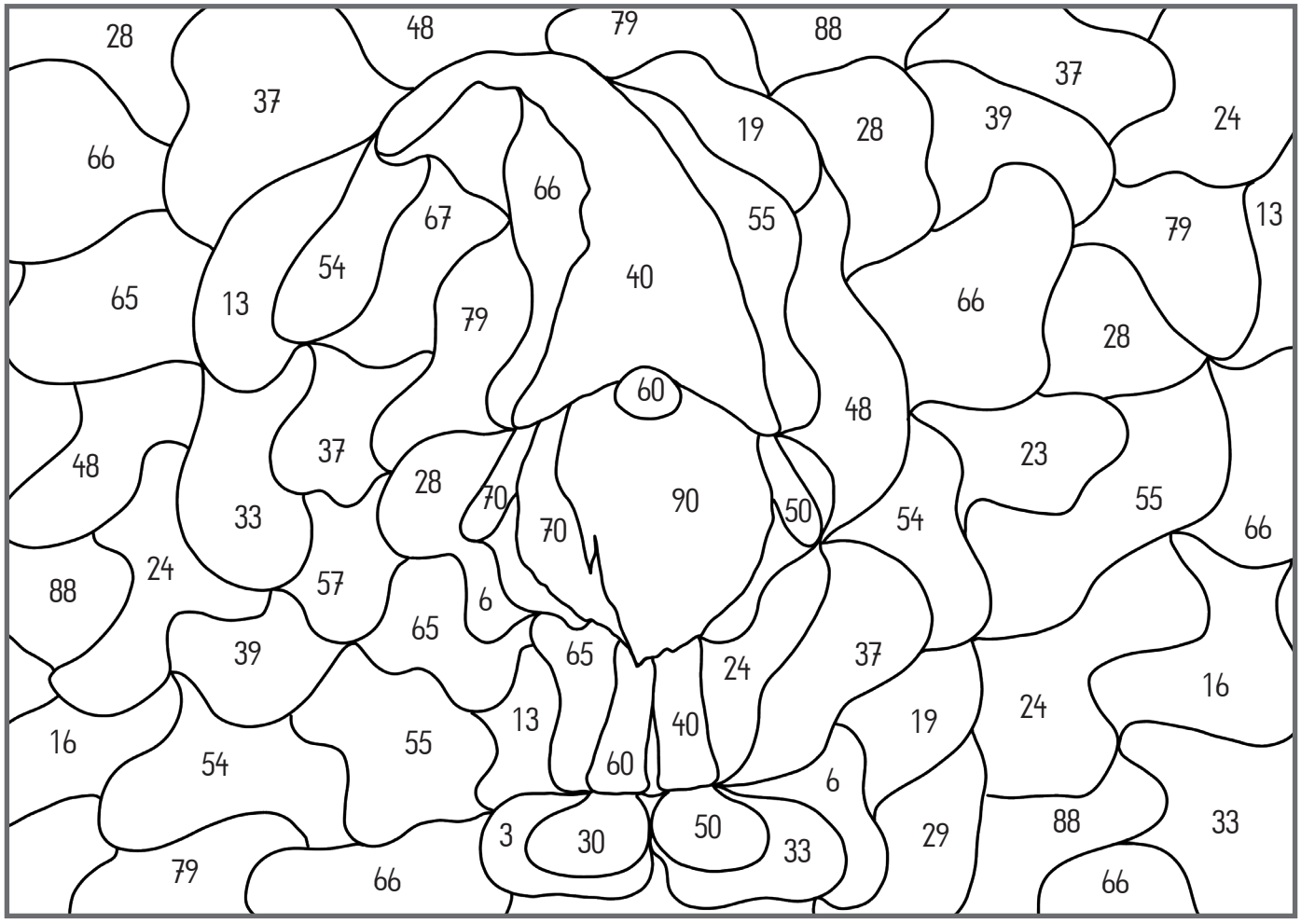

Male pro Aufgabe nur ein Lösungsfeld aus!

30	+	30	–	20	=		80	–	40	+	20	=	
60	+	40	–	50	=		60	–	20	+	30	=	
80	+	10	–	30	=		70	–	30	+	10	=	
20	+	20	+	30	=		60	–	10	–	20	=	
20	+	20	+	30	=		10	+	70	–	40	=	

Name: _____ Klasse: _____ Datum: _____

Löse die Aufgaben!

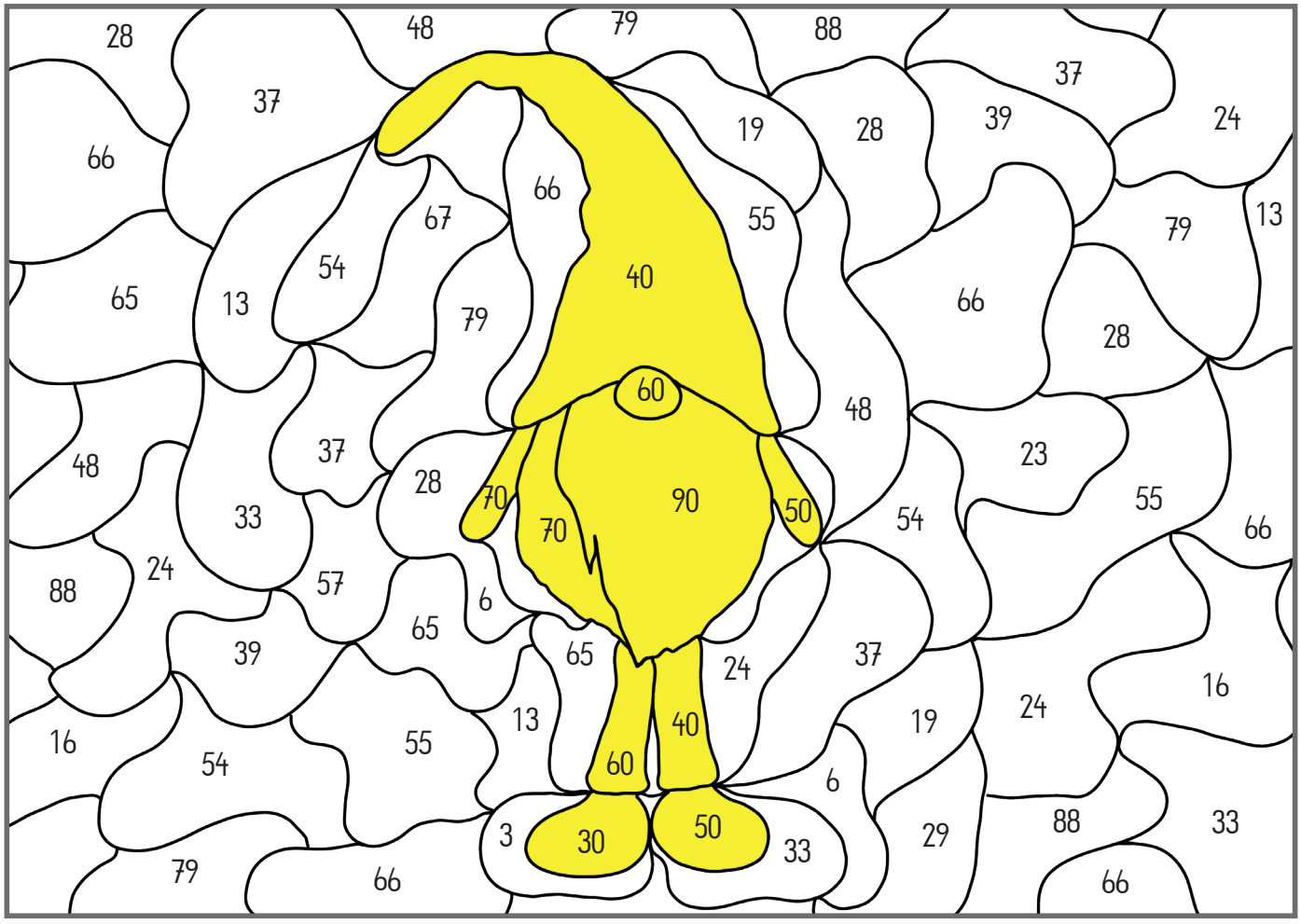

Male pro Aufgabe nur ein Lösungsfeld aus!

30	+	30	–	20	=	40	80	–	40	+	20	=	60
60	+	40	–	50	=	50	60	–	20	+	30	=	70
80	+	10	–	30	=	60	70	–	30	+	10	=	50
20	+	60	+	10	=	90	60	–	10	–	20	=	30
20	+	20	+	30	=	70	10	+	70	–	40	=	40

Name: _____ Klasse: _____ Datum: _____

Löse die Aufgaben!

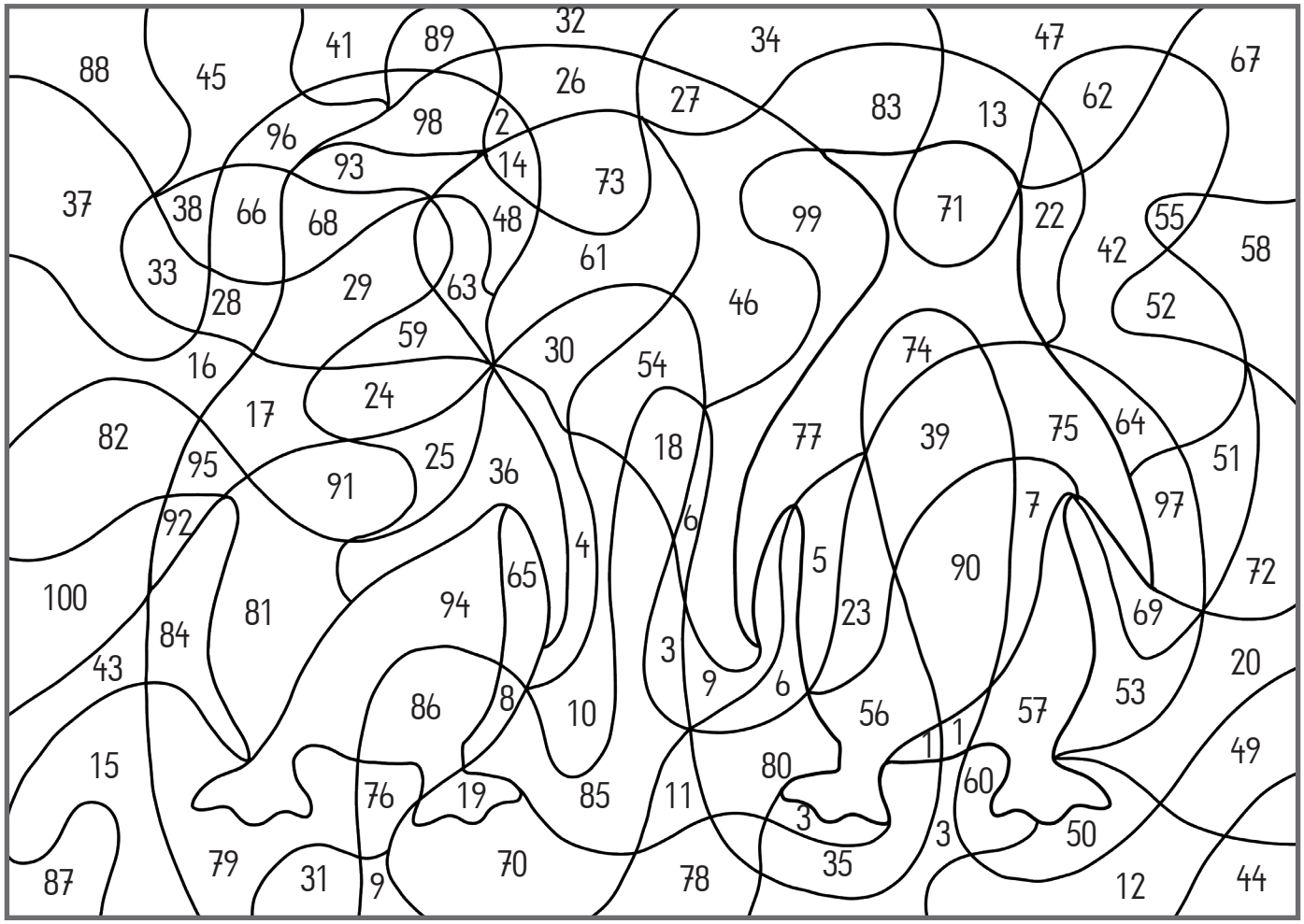

★★

Suche die Ergebnisse im Bild und male nur ein Lösungsfeld aus!

38	+	56	=		37	+	56	=	
63	–	34	=		95	–	36	=	
55	+	26	=		18	+	18	=	
57	–	32	=		45	–	28	=	
78	+	13	=		39	+	47	=	
54	–	35	=		94	–	26	=	
66	+	26	=		56	+	39	=	
36	–	12	=						

Name: _____ Klasse: _____ Datum: _____

Löse die Aufgaben!

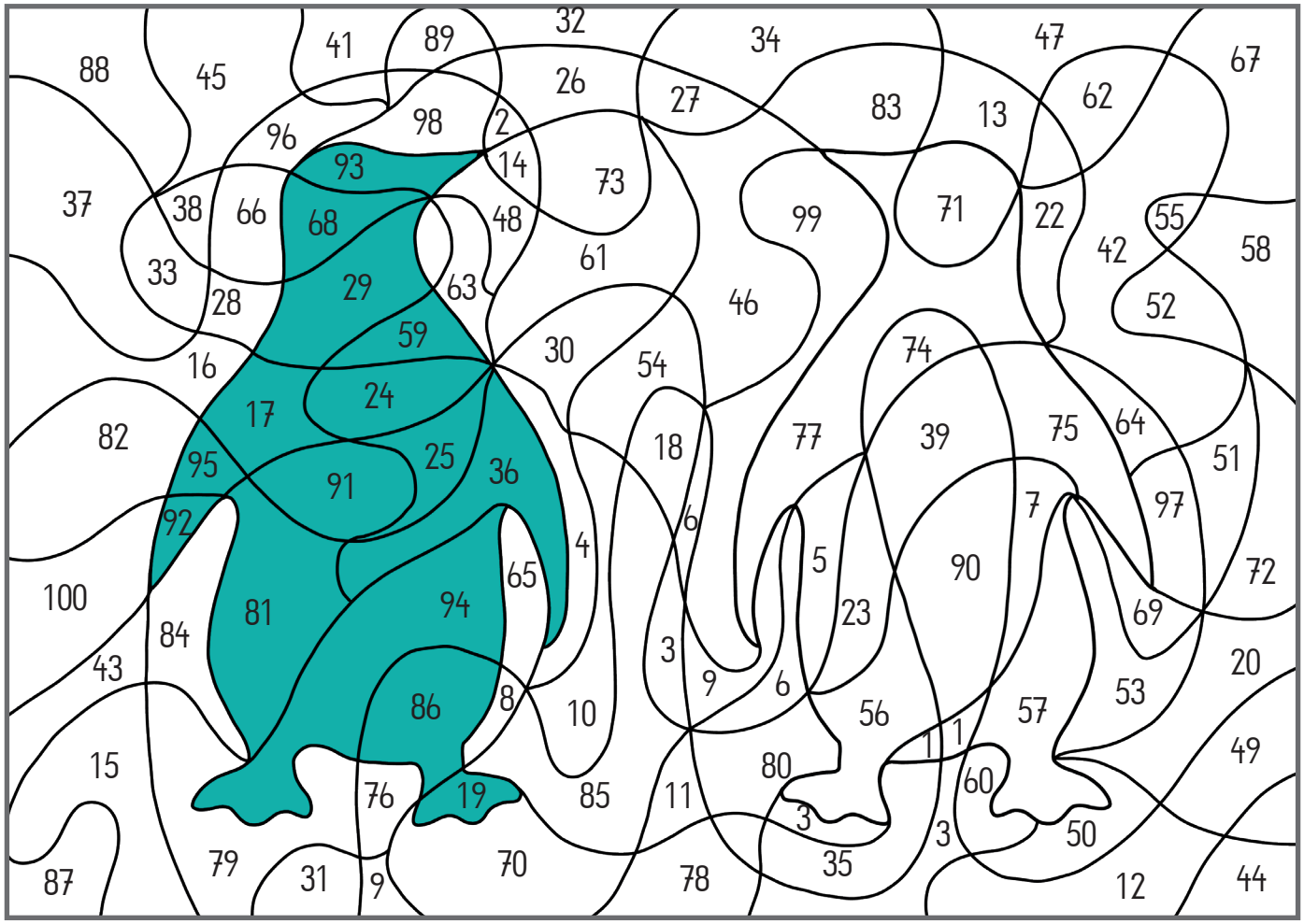

★★

Suche die Ergebnisse im Bild und male nur ein Lösungsfeld aus!

38	+	56	=	94
63	–	34	=	29
55	+	26	=	81
57	–	32	=	25
78	+	13	=	91
54	–	35	=	19
66	+	26	=	92
36	–	12	=	24

37	+	56	=	93
95	–	36	=	59
18	+	18	=	36
45	–	28	=	17
39	+	47	=	86
94	–	26	=	68
56	+	39	=	95

Name: _____ Klasse: _____ Datum: _____

Multipliziere mit 2

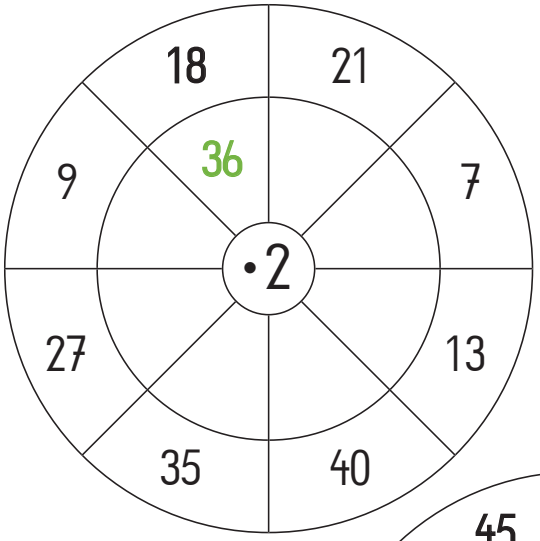

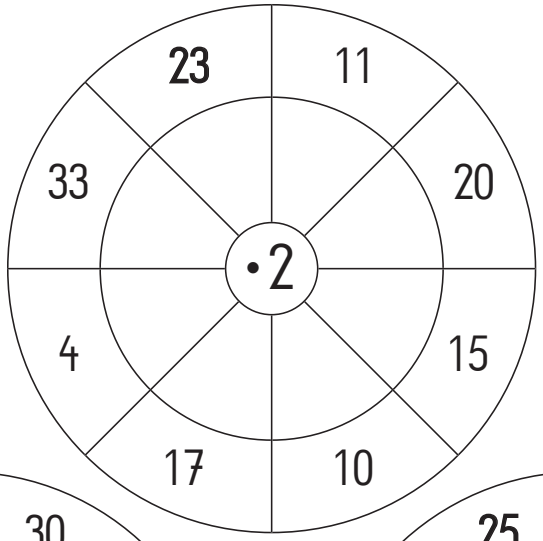

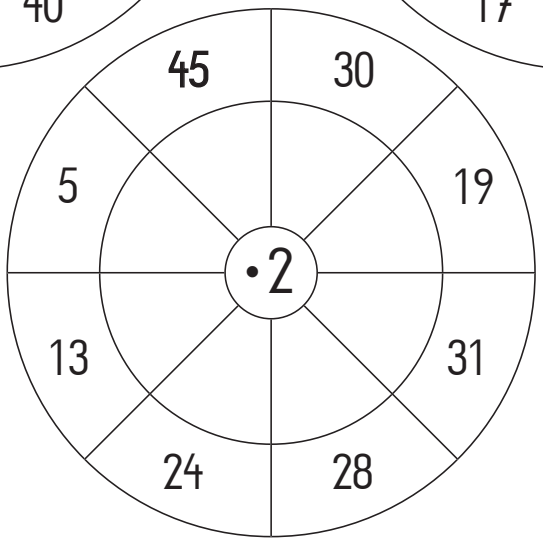

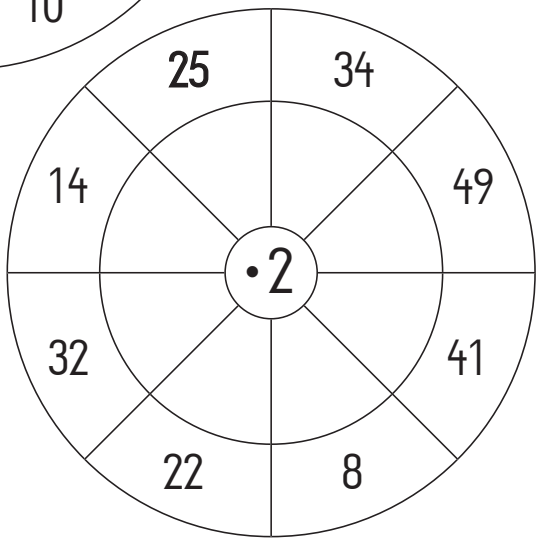

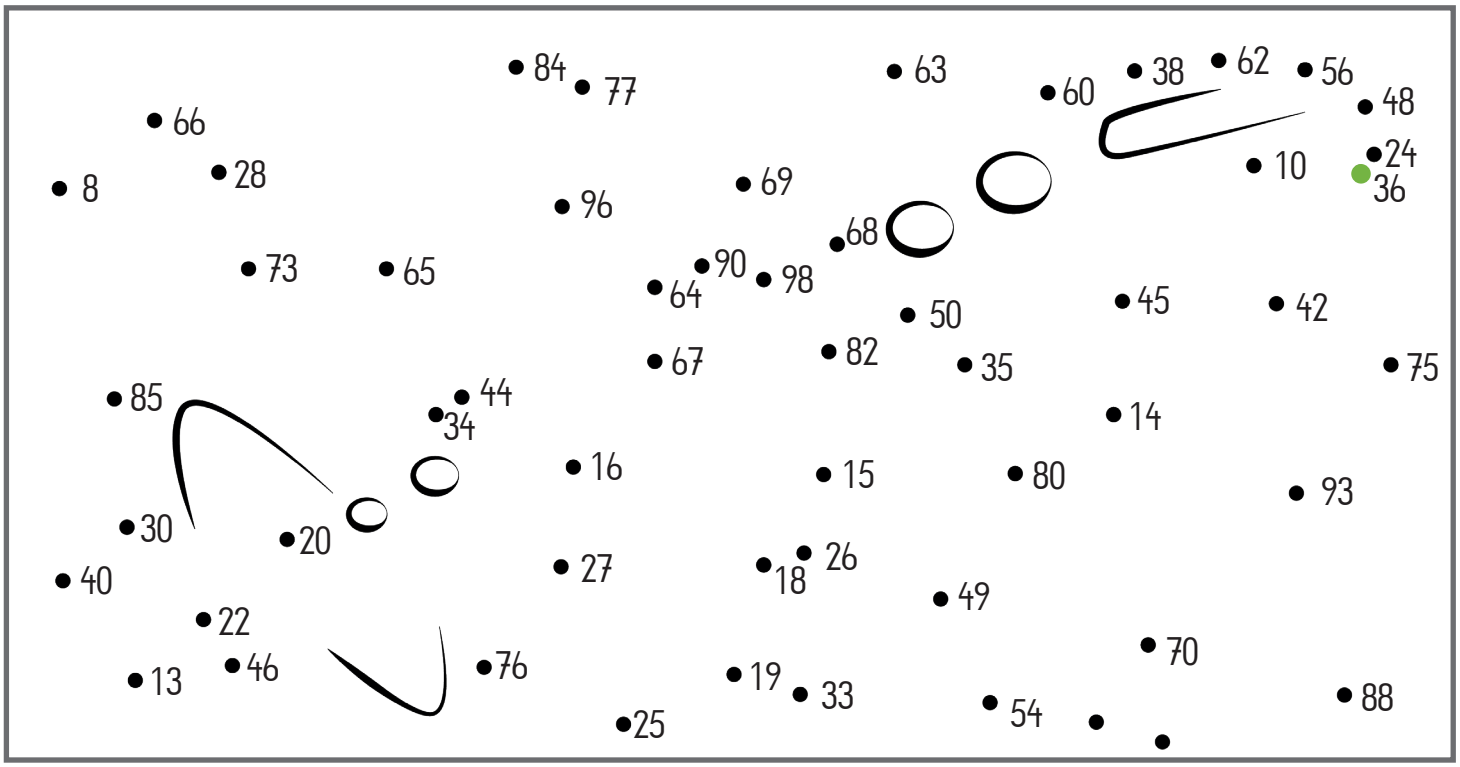

★★★

Verbinde die Ergebnisse der Reihe nach mit einer geraden Linie!

Name: _____ Klasse: _____ Datum: _____

Multipliziere mit 2

★★★

Verbinde die Ergebnisse der Reihe nach mit einer geraden Linie!

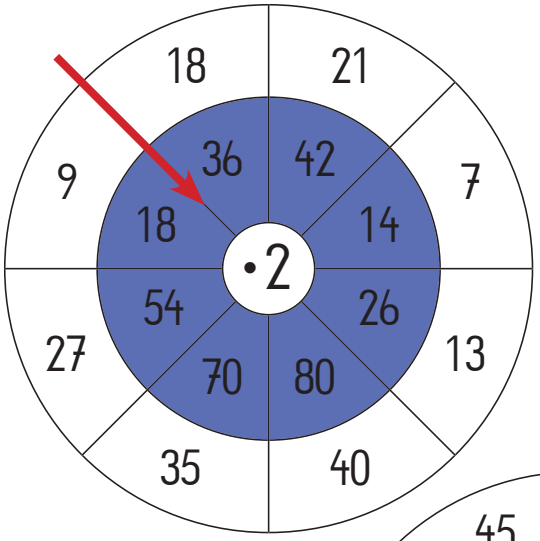

18 x 2 = 36

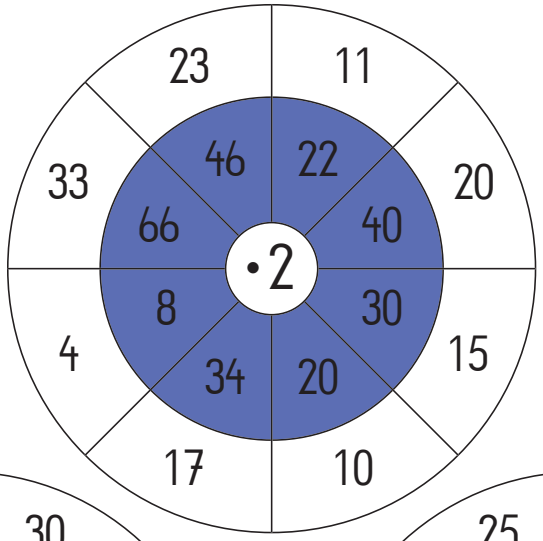

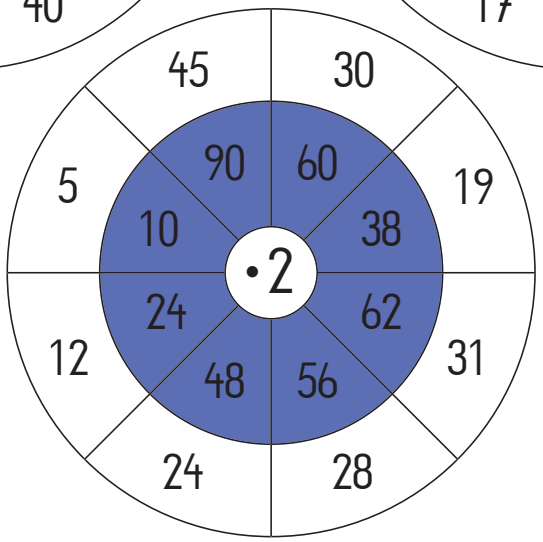

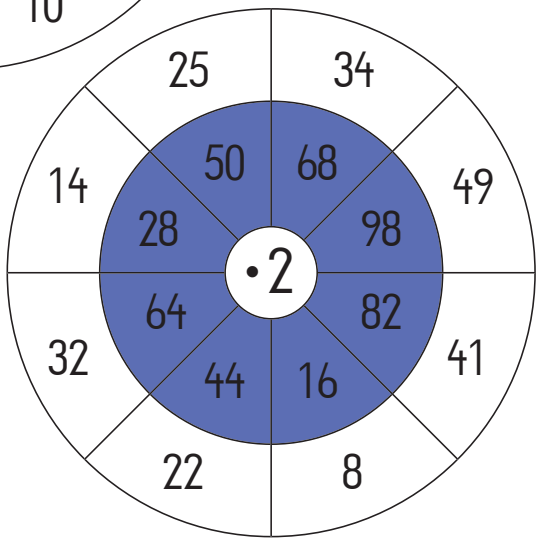

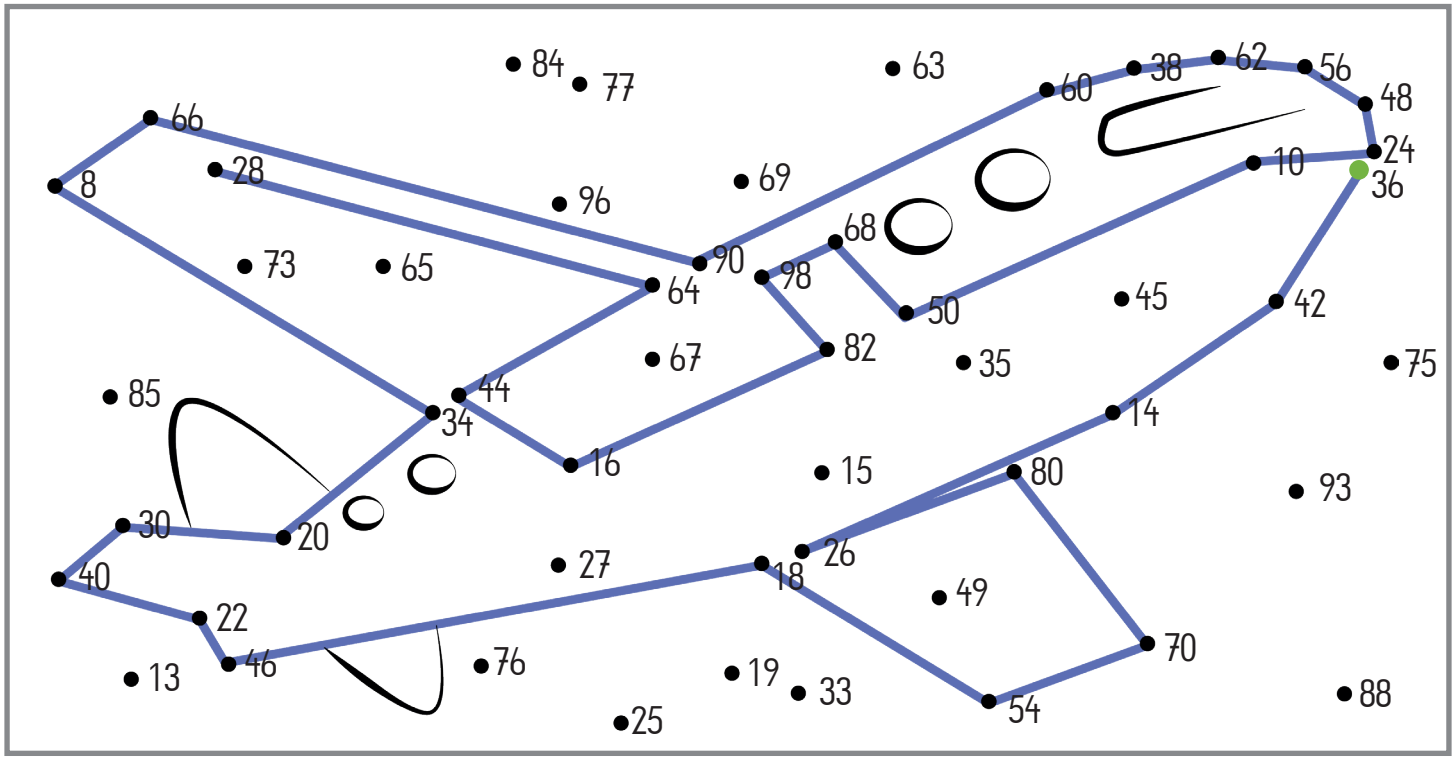